Sprawność językowa – rebusy

Rozwiąż rebusy.

mo + 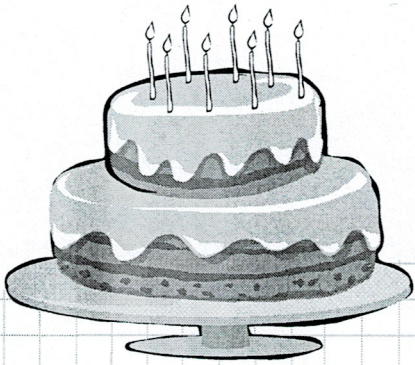 ~~t~~

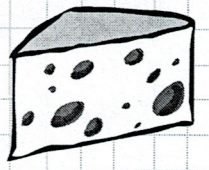 + 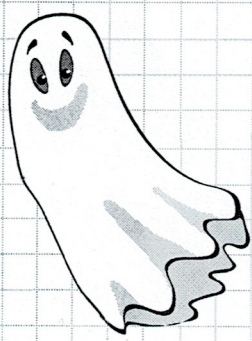 ~~ch~~ + szko

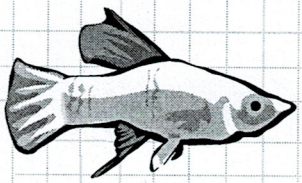 + 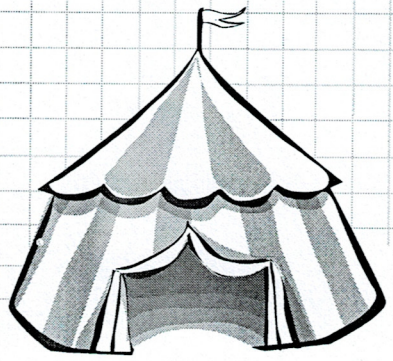 ~~rk~~

Copyright by Ei System sp. z o.o. 2019

Zegar i czas

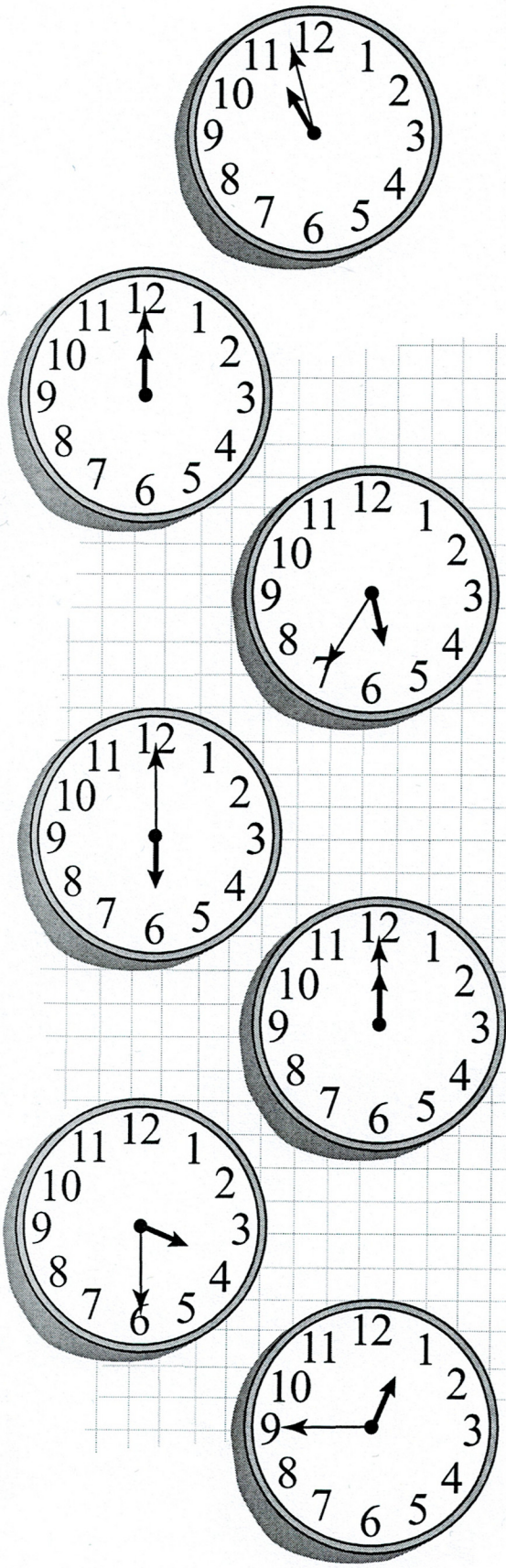

Dopasuj zapis cyfrowy do czasu podanego słowami.

za kwadrans 13

południe

północ

wpół do czwartej

za trzy minuty jedenasta

pięć po wpół do szóstej

jest 6 rano

Copyright by Ei System sp. z o.o. 2019

Koncentracja
– punkty na układzie współrzędnych

eduterapeutica
EI SYSTEM

■ Zaznacz punkty i połacz je ze sobą zachowując kolejność.

punkty: b5, d8, d7, h7, h6, f6, f4, h4, h3, d3, d2, b5

	1	2	3	4	5	6	7	8	9	10
a										
b					●					
c										
d										
e										
f										
g										
h										
i										
j										

punkty: h3, b2, c3, b4, c5, b6, c7, b8, h7, h3

	1	2	3	4	5	6	7	8	9	10
a										
b										
c										
d										
e										
f										
g										
h										
i										
j										

Copyright by Ei System sp. z o.o. 2019